Anatomía de un plano cartesiano

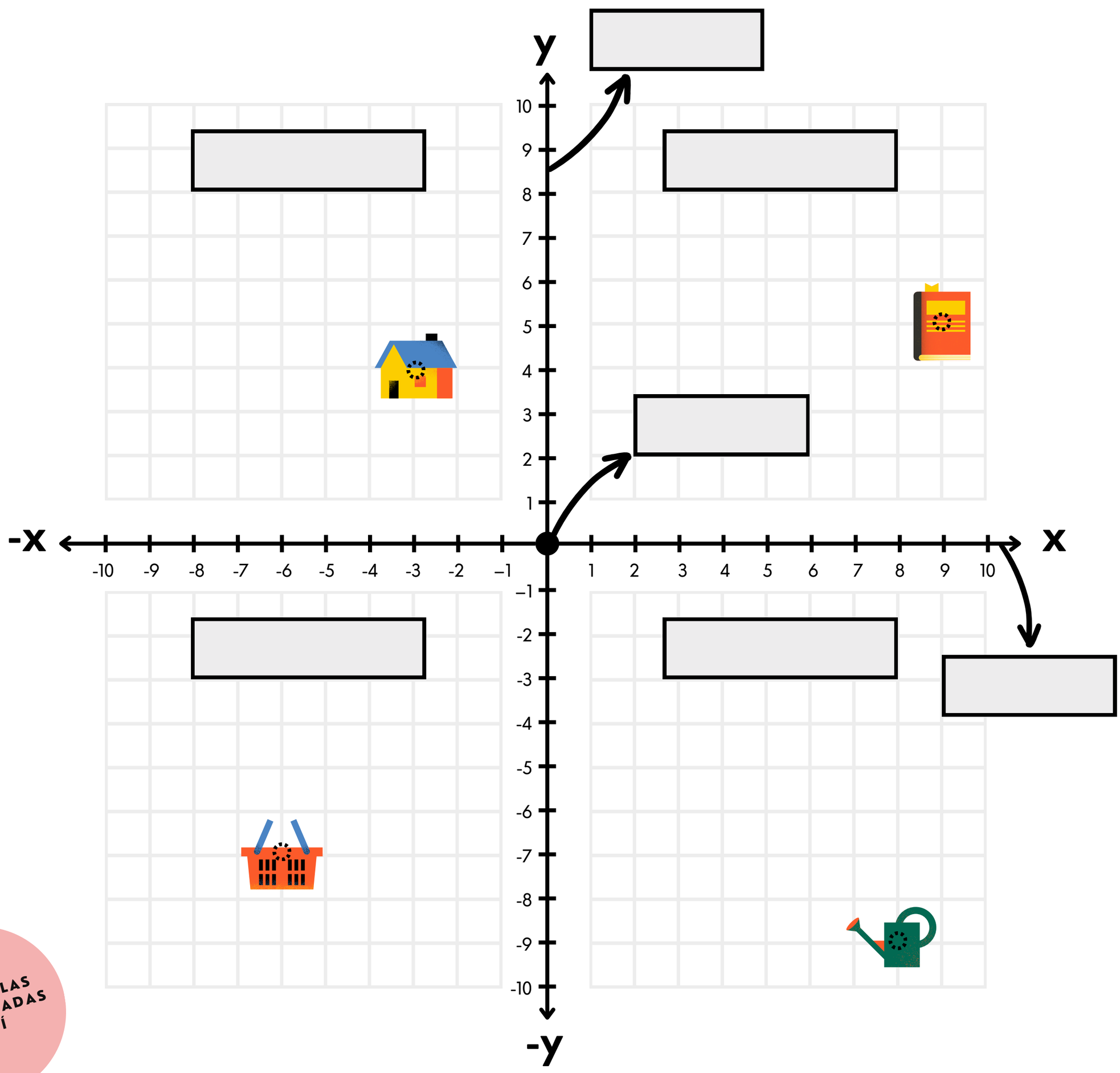

¡Etiquetemos las partes del plano cartesiano! Simplemente arrastra y suelta las etiquetas en el plano. Después de eso, ubica al menos 2 (dos) objetos en el plano cartesiano. ¡Diviértete!

eje y | eje x | origen

Cuadrante 1 | Cuadrante 2 | Cuadrante 3 | Cuadrante 4

ESCRIBE LAS COORDENADAS AQUÍ

= (,) = (,) = (,) = (,)